جدول الضرب للأطفال

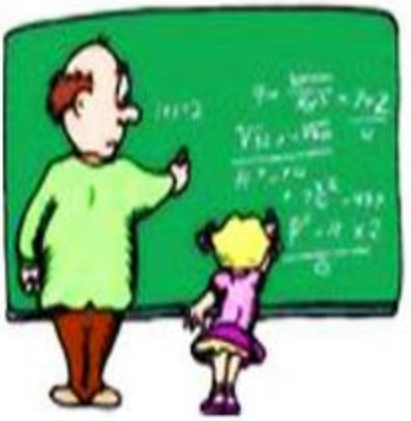

ملزمتي

جدول ضرب العدد

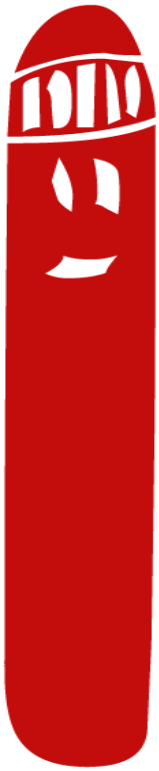

ملزمتي

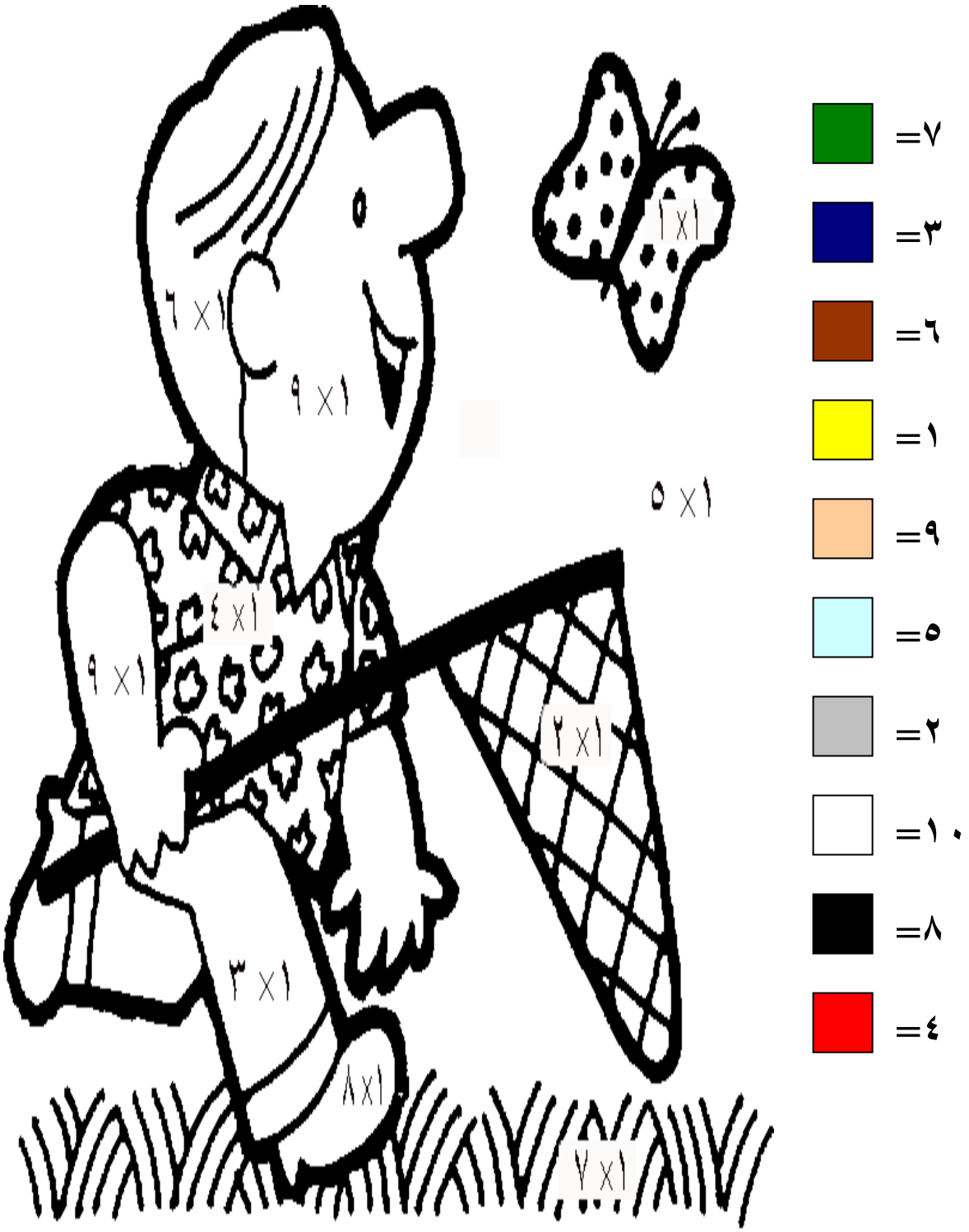

ملزمتي

لون من الأشكال التالية ما يوافق نتائج عملية الضرب كما المثال الأول:

١

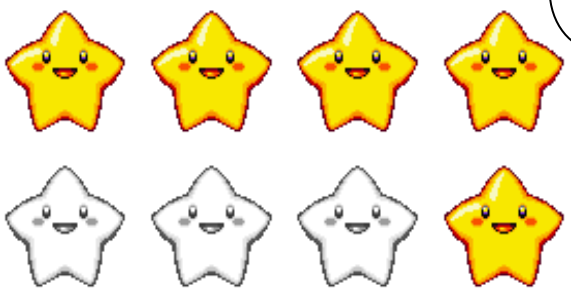

١ × ٦ = ٦

٢

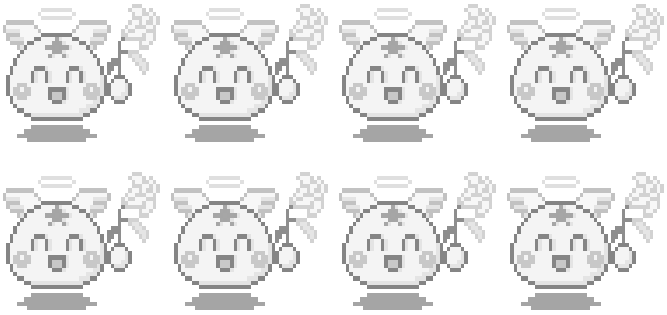

١ × ٤ =

٣

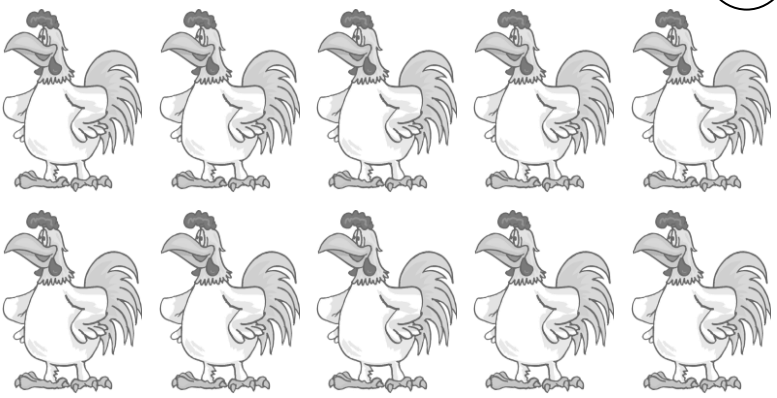

١ × ٨ =

ملزمتي

جدول ضرب العدد

٢

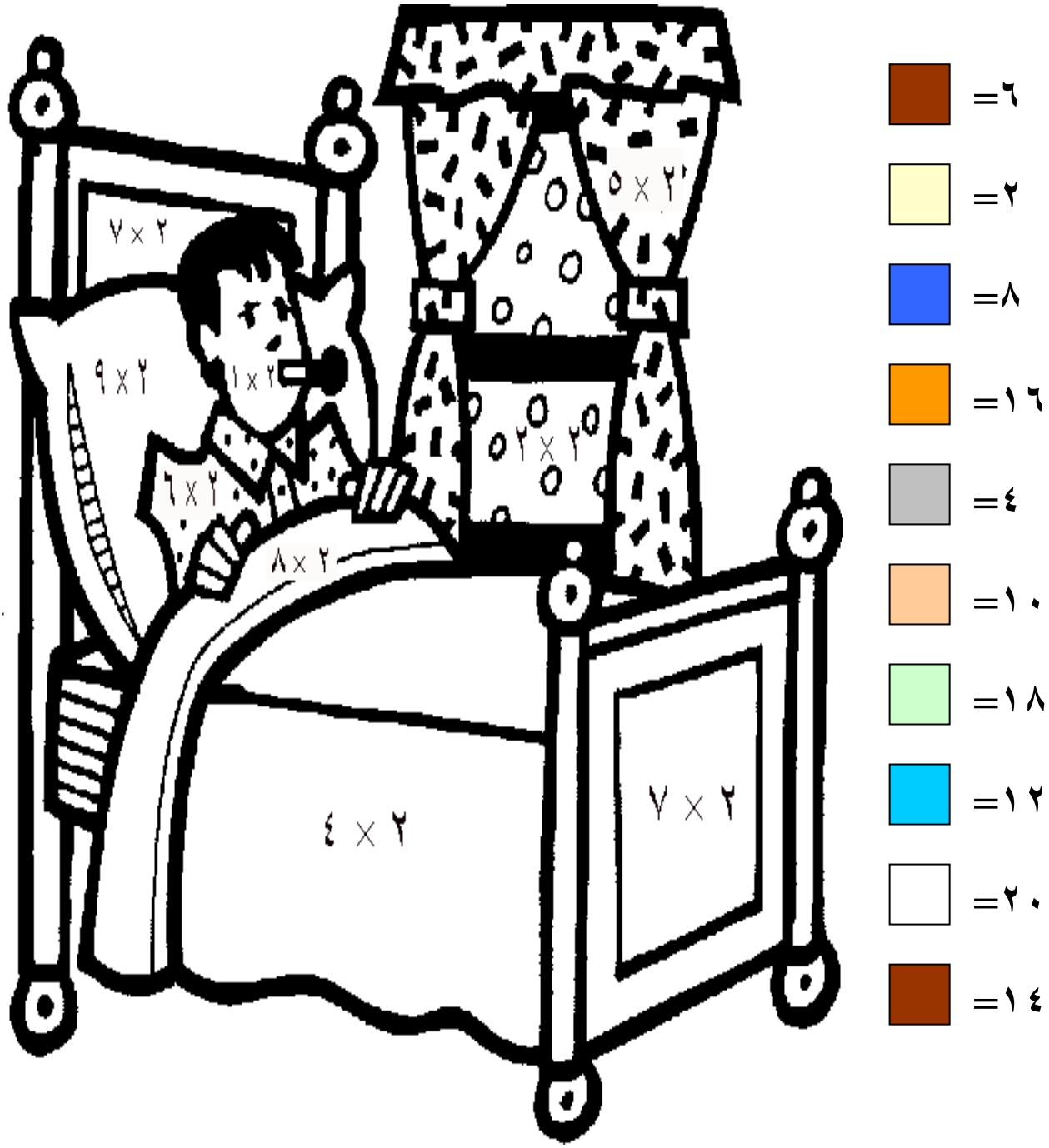

ملزمتي

٧×٢
٩×٢
١×٢
٦×٢
٨×٢
٥×٢
٣×٢
٤×٢
٧×٢
=٦
=٢
=٨
=١٦
=٤
=١٠
=١٨
=١٢
=٢٠
=١٤

لون الصورة التي تحمل الإجابة الصحيحة لحاصل الضرب تحتها:

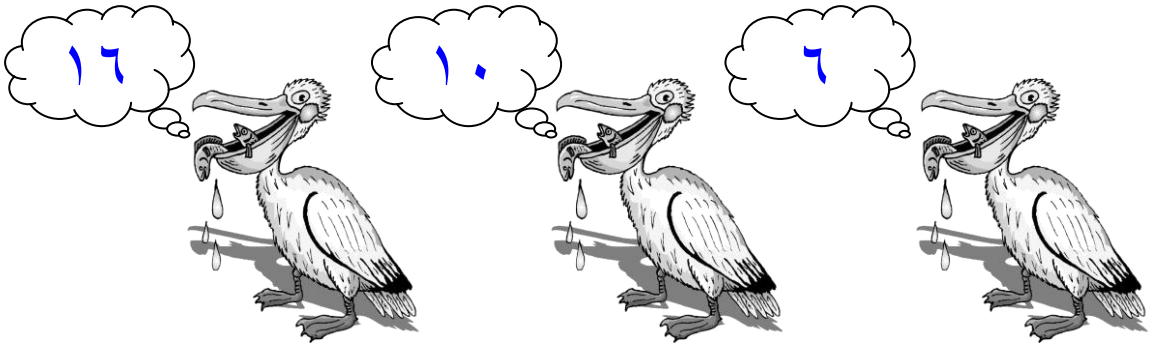

٢ × ٣ =

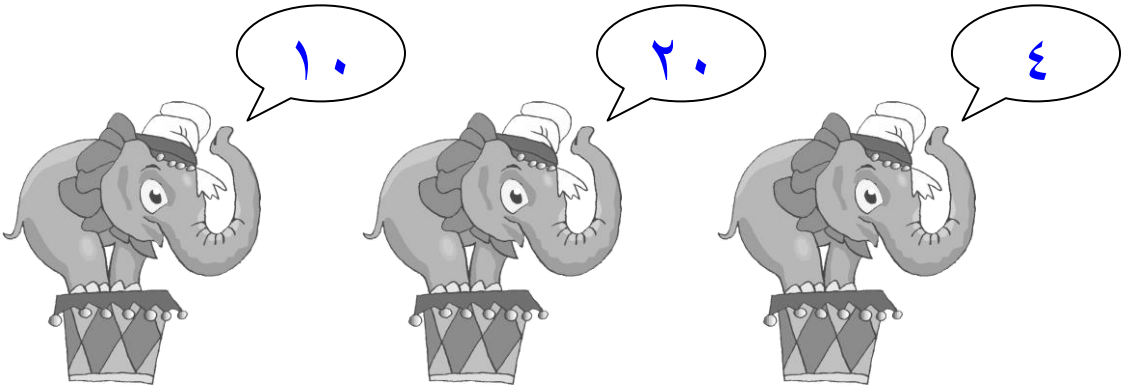

٢ × ٥ =

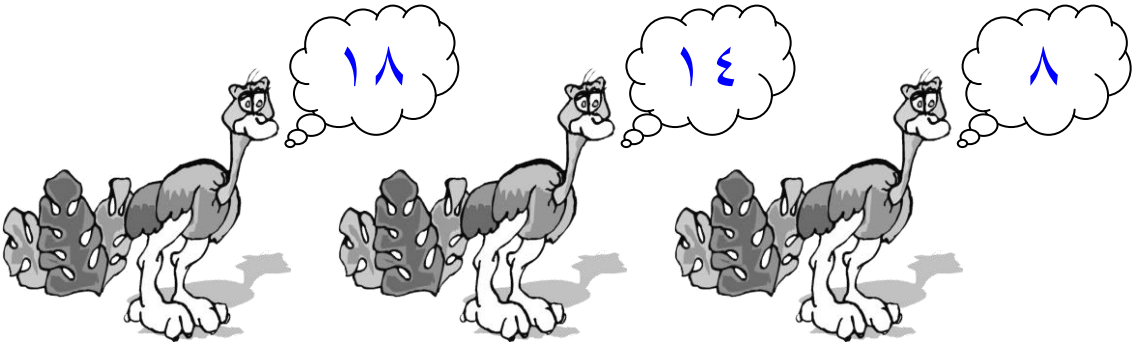

٢ × ٧ =

ملزمتي

جدول ضرب العدد

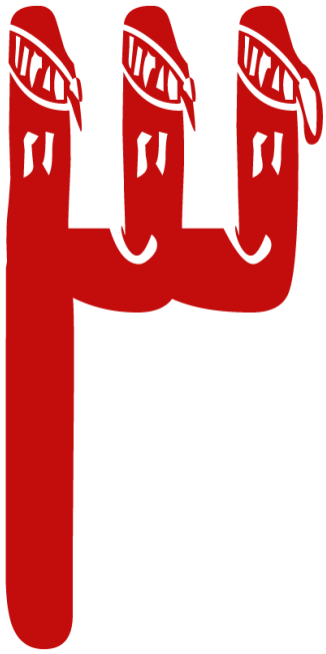

ملزمتي

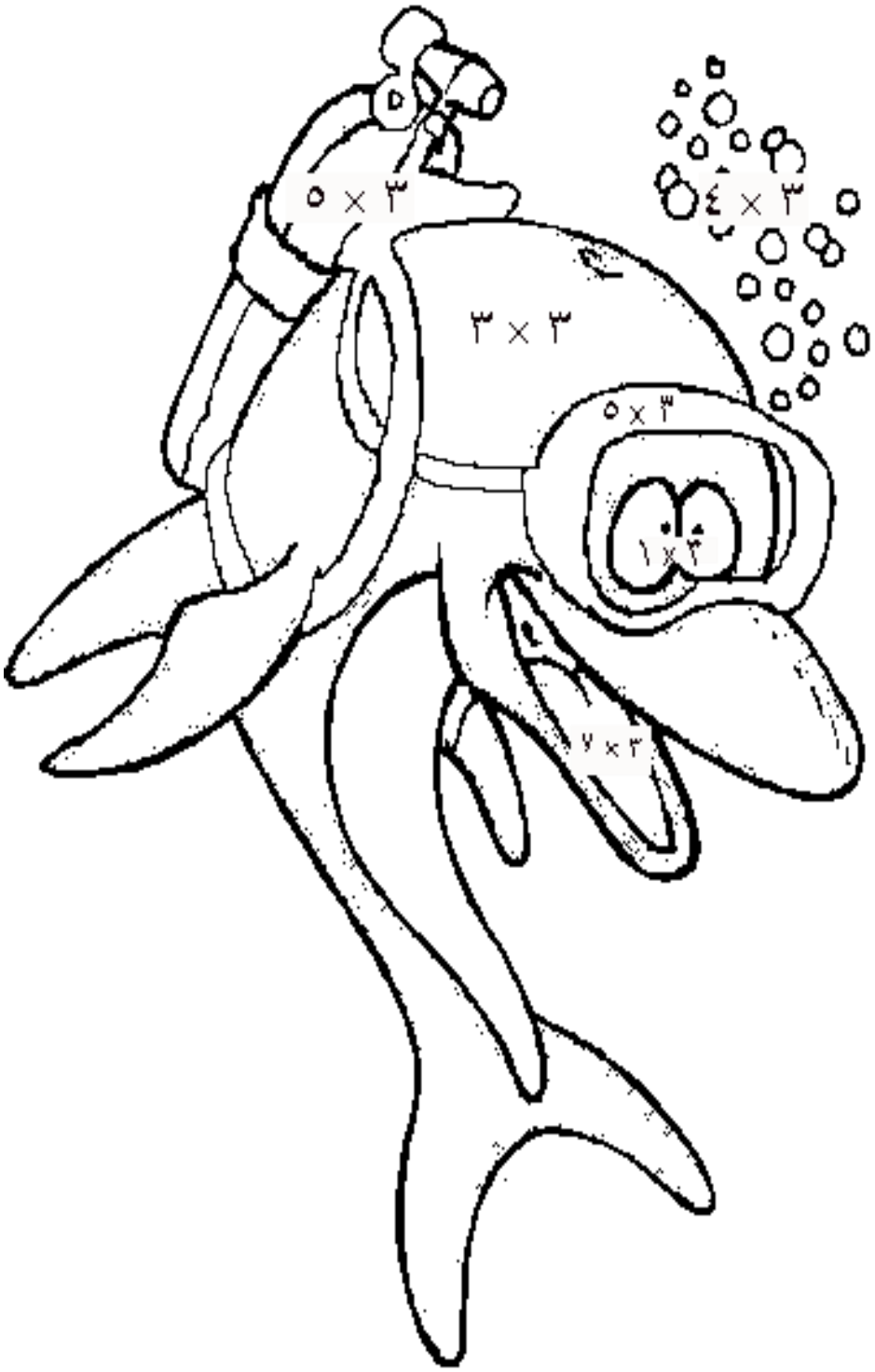

=٦

=٢١

=٣٠

=٣

=١٥

=٢٧

=١٨

=١٢

=٢٤

=٩

ملزمتي

لون الصورة التي تحمل الإجابة الصحيحة لحاصل الضرب تحتها:

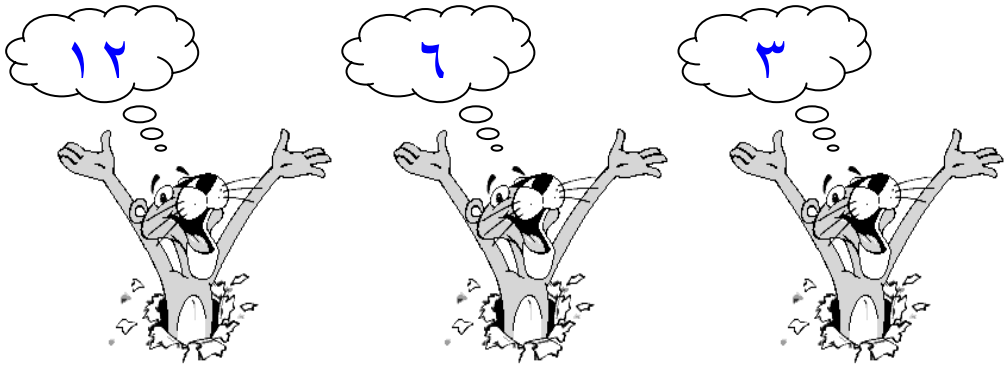

٣ × ٢ =

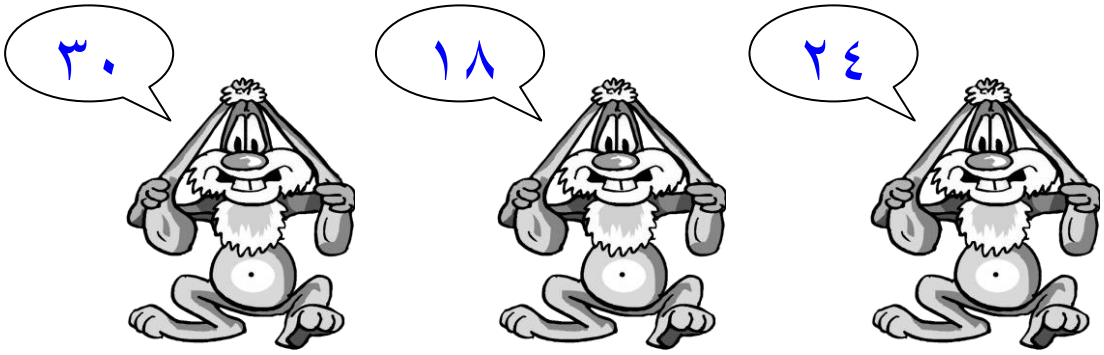

٣ × ٦ =

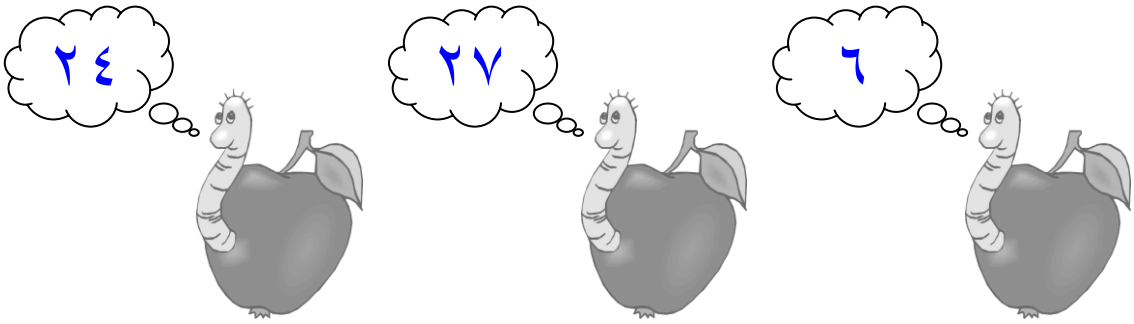

٣ × ٨ =

ملزمتي

جدول ضرب العدد

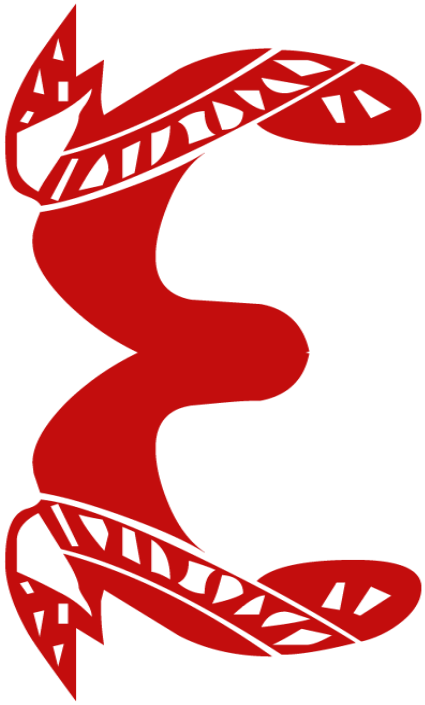

ملزمتي

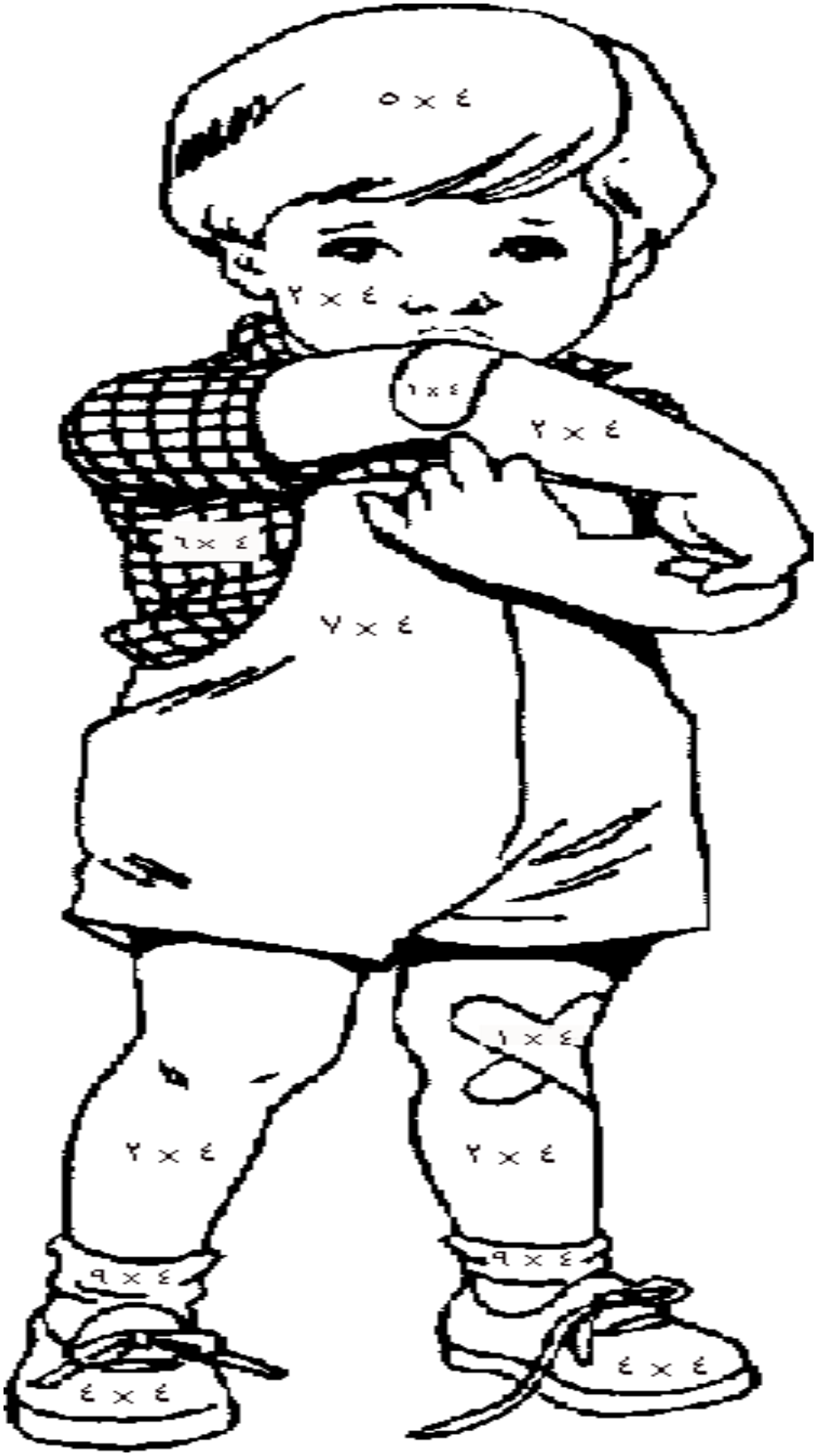

=٢٨

=٤٠

=٨

=١٦

=٤

=٣٢

=٢٤

=١٢

=٢٠

=٣٦

ملزمتي

لون الصورة التي تحمل الإجابة الصحيحة لحاصل الضرب تحتها:

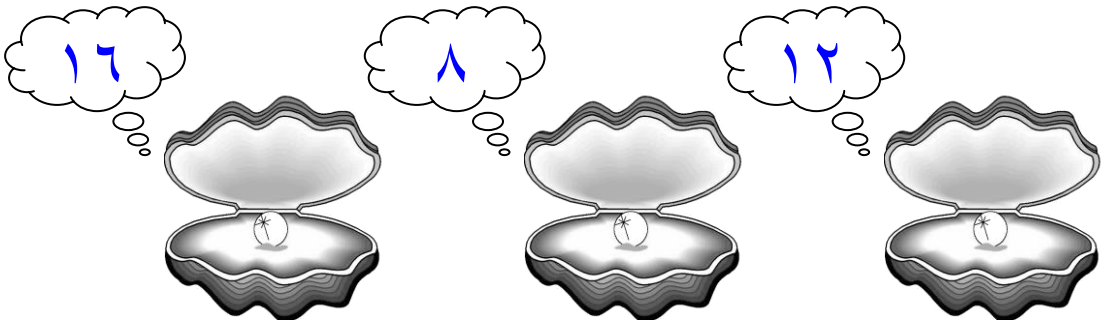

٤ × ٤ =

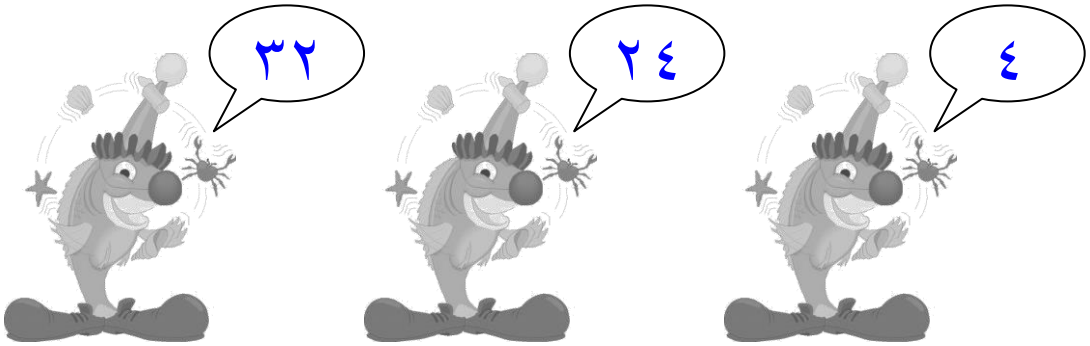

٤ × ٦ =

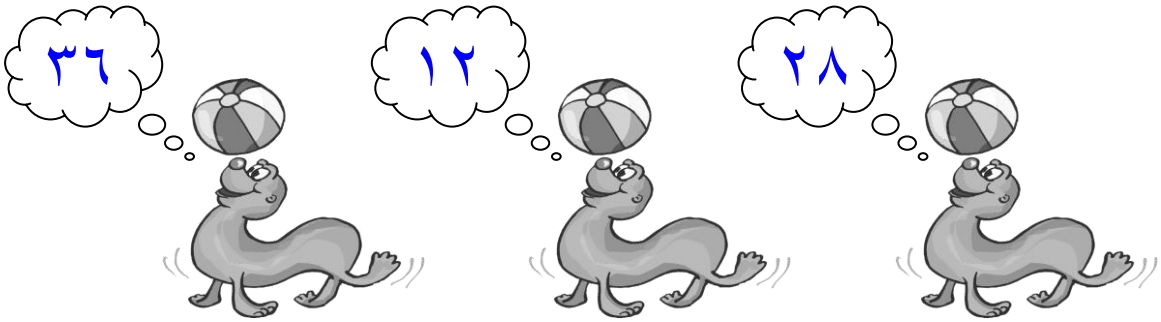

٤ × ٩ =

ملزمتي

جدول ضرب العدد

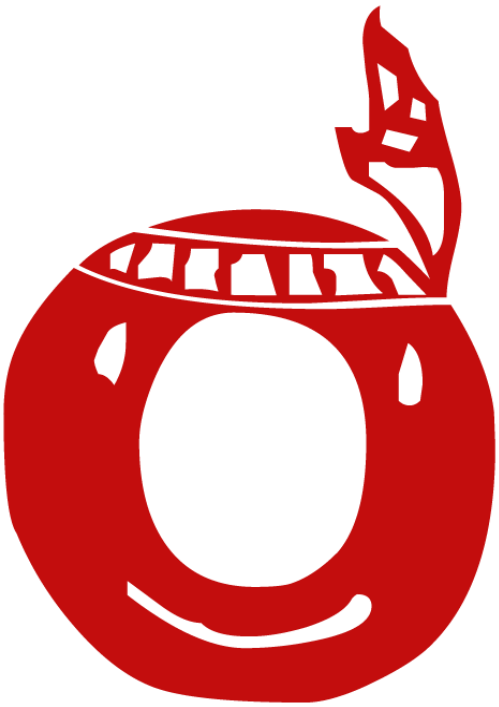

ملزمتي

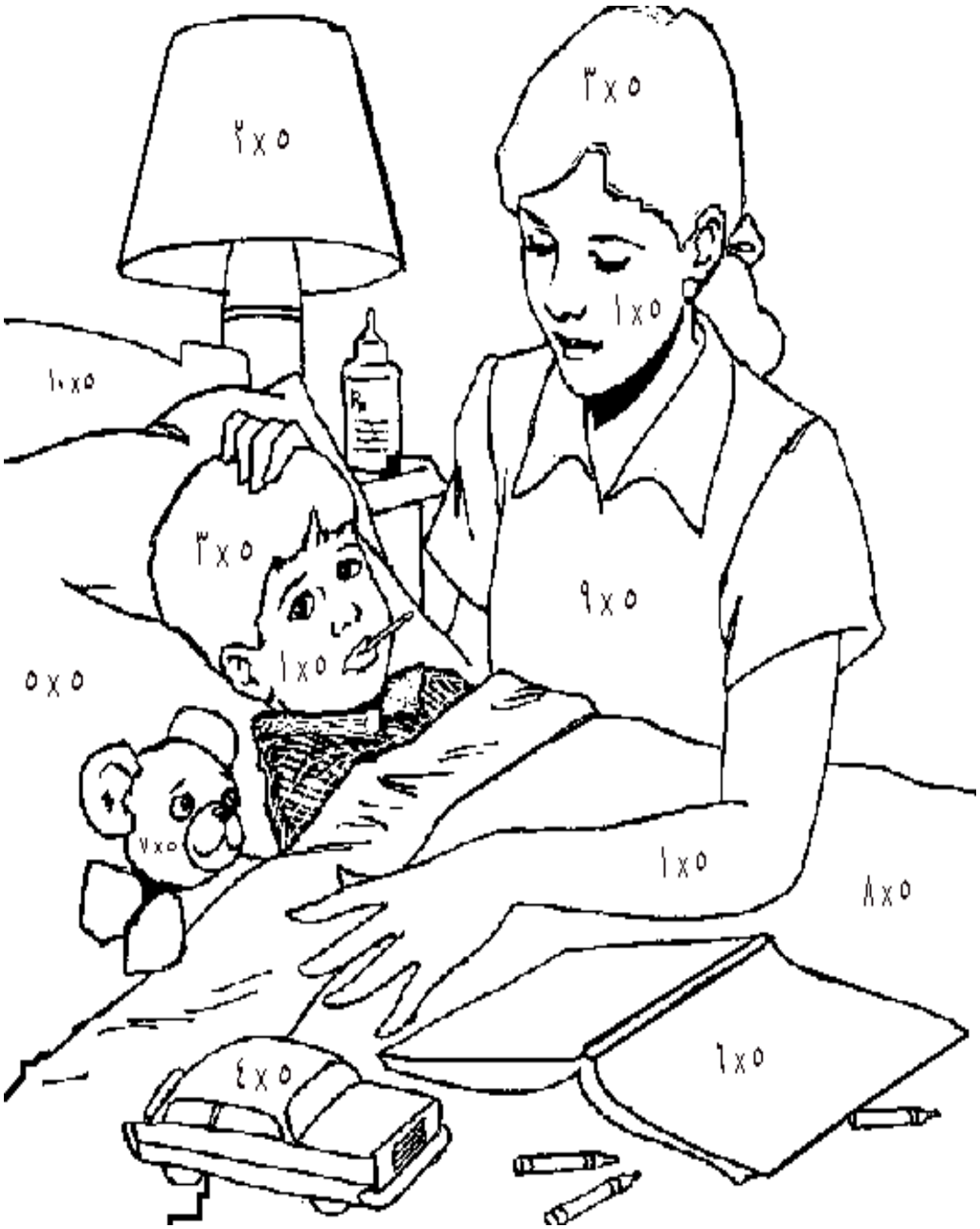

=٣٥

=١٠

=٤٠

=٥٠

=٥

=٣٠

=٢٠

=١٥

=٤٥

=٢٥

ملزمتي

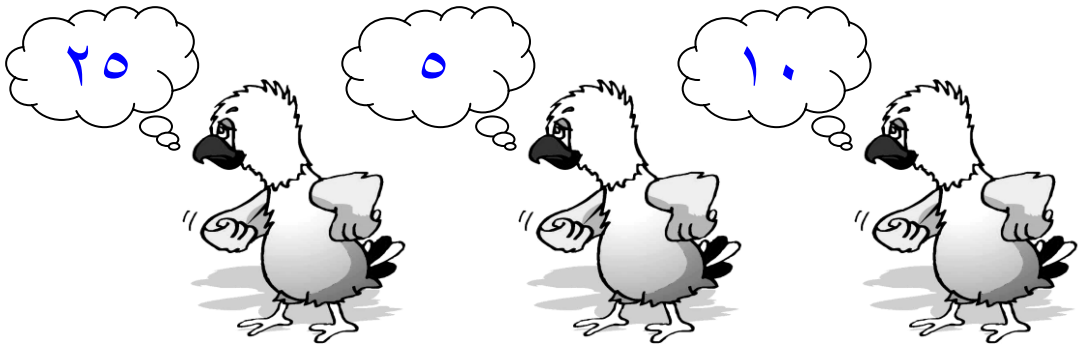

لون الصورة التي تحمل الإجابة الصحيحة لحاصل الضرب تحتها:

٥ × ١ =

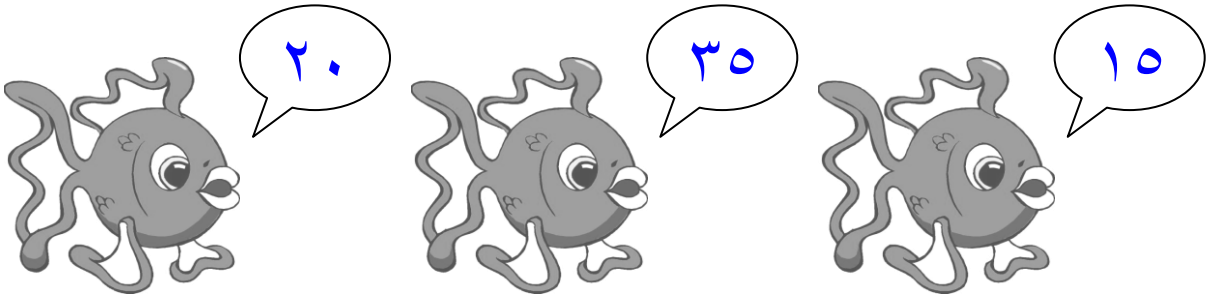

٥ × ٤ =

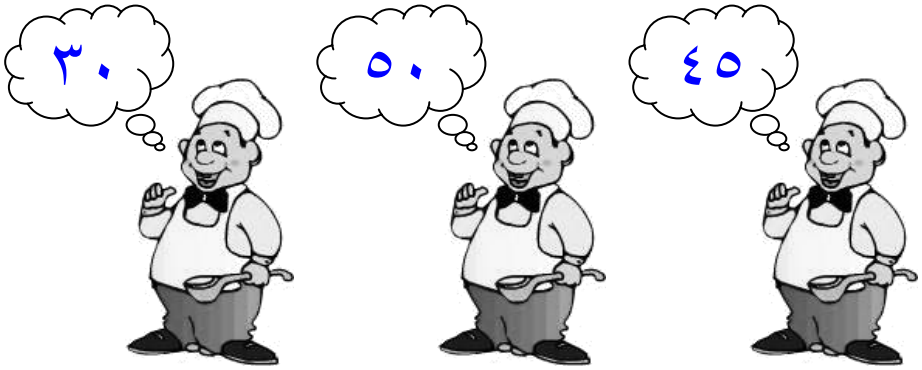

٥ × ٩ =

ملزمتي

جدول ضرب العدد

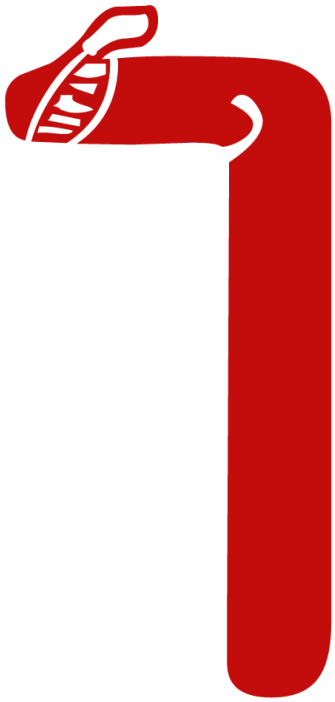

ملزمتي

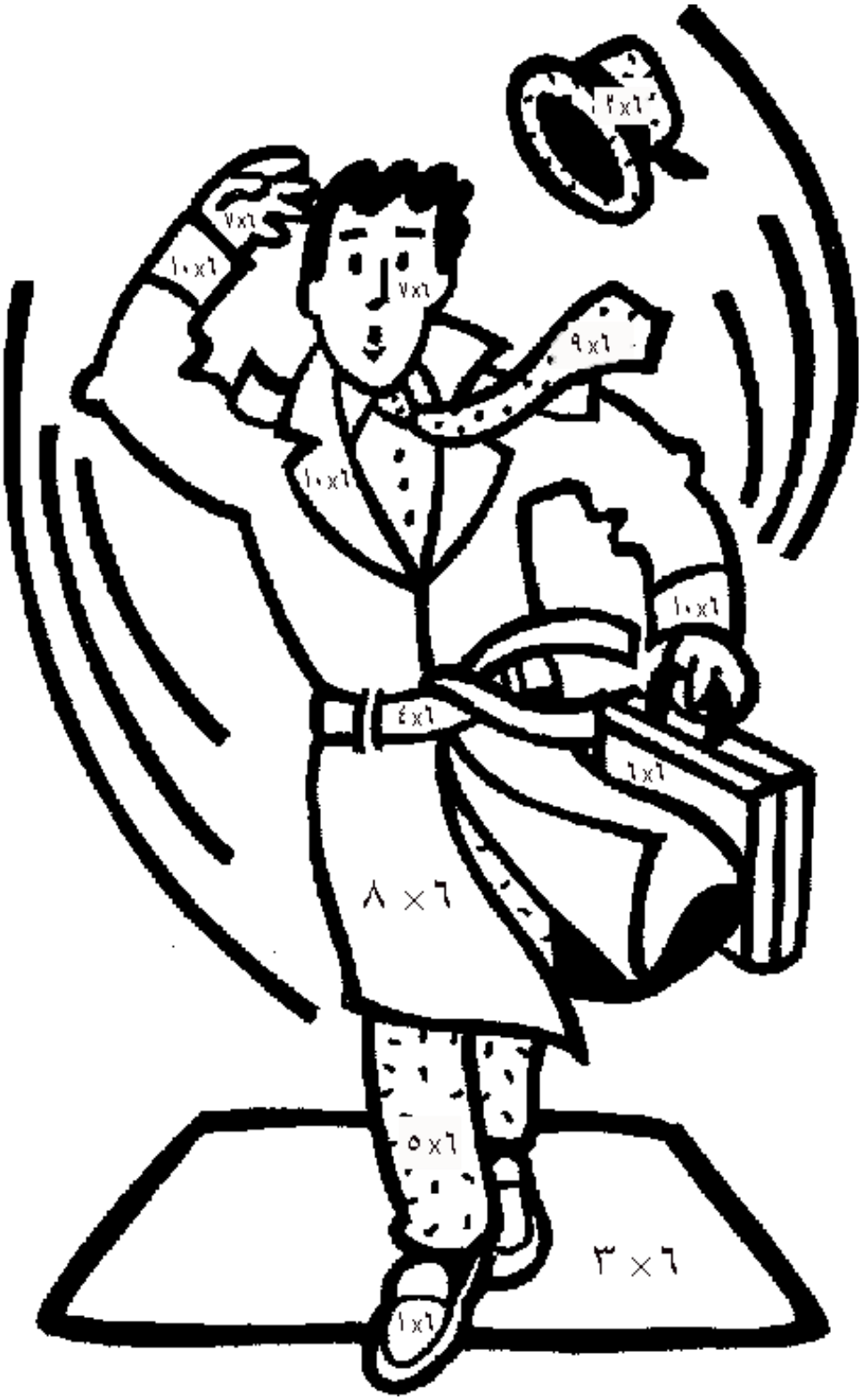

١٨=

٣٦=

٦=

٤٨=

١٢=

٦٠=

٢٤=

٤٢=

٥٤=

٣٠=

ملزمتي

لون الصورة التي تحمل الإجابة الصحيحة لحاصل الضرب تحتها:

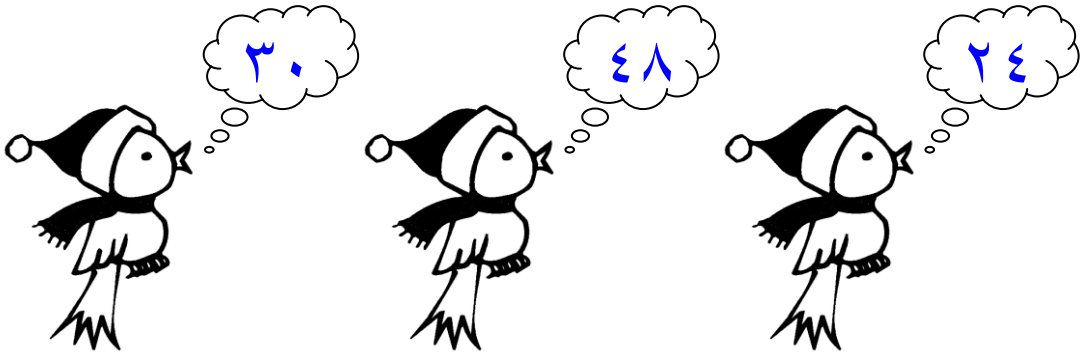

٦ × ٥ =

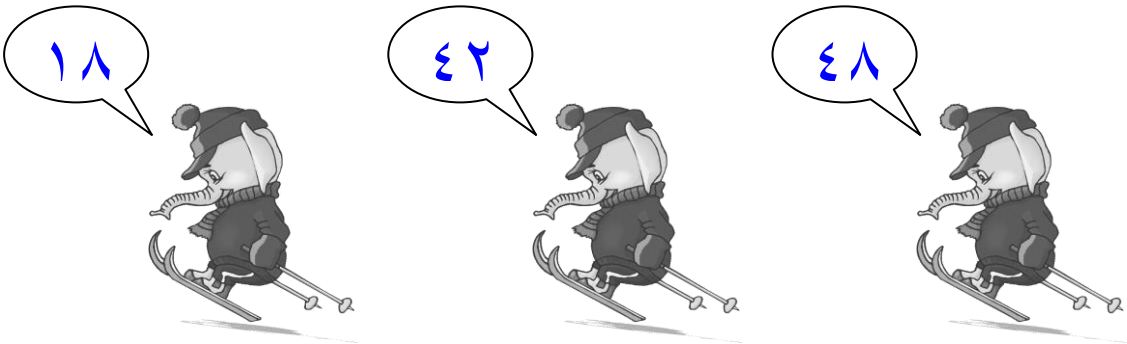

٦ × ٧ =

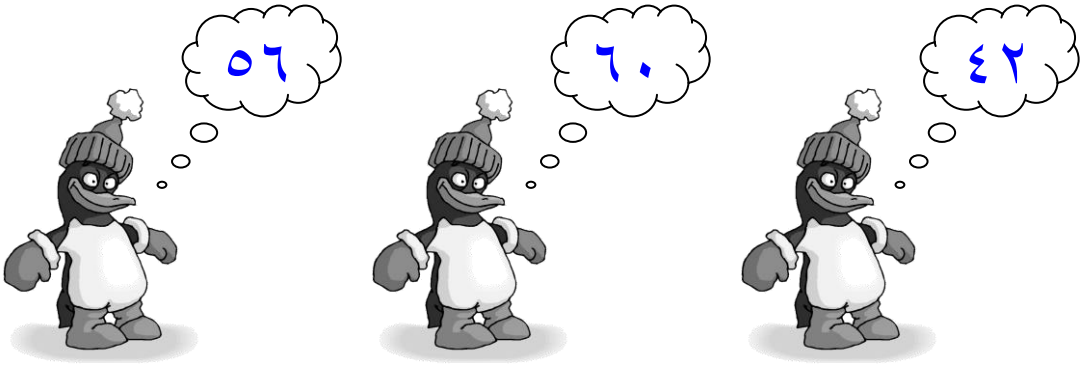

٦ × ١٠ =

ملزمتي

جدول ضرب العدد

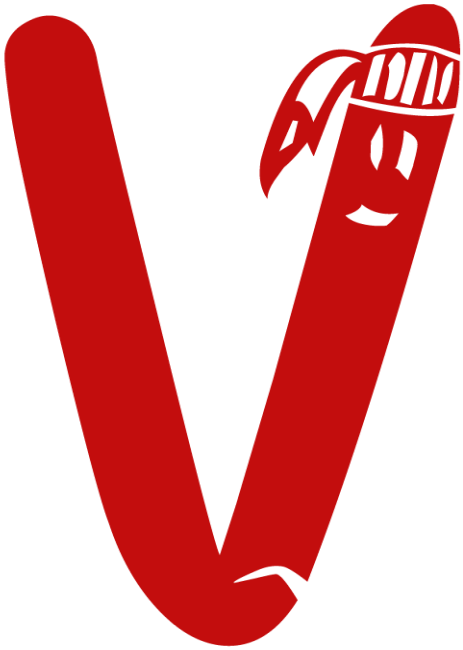

ملزمتي

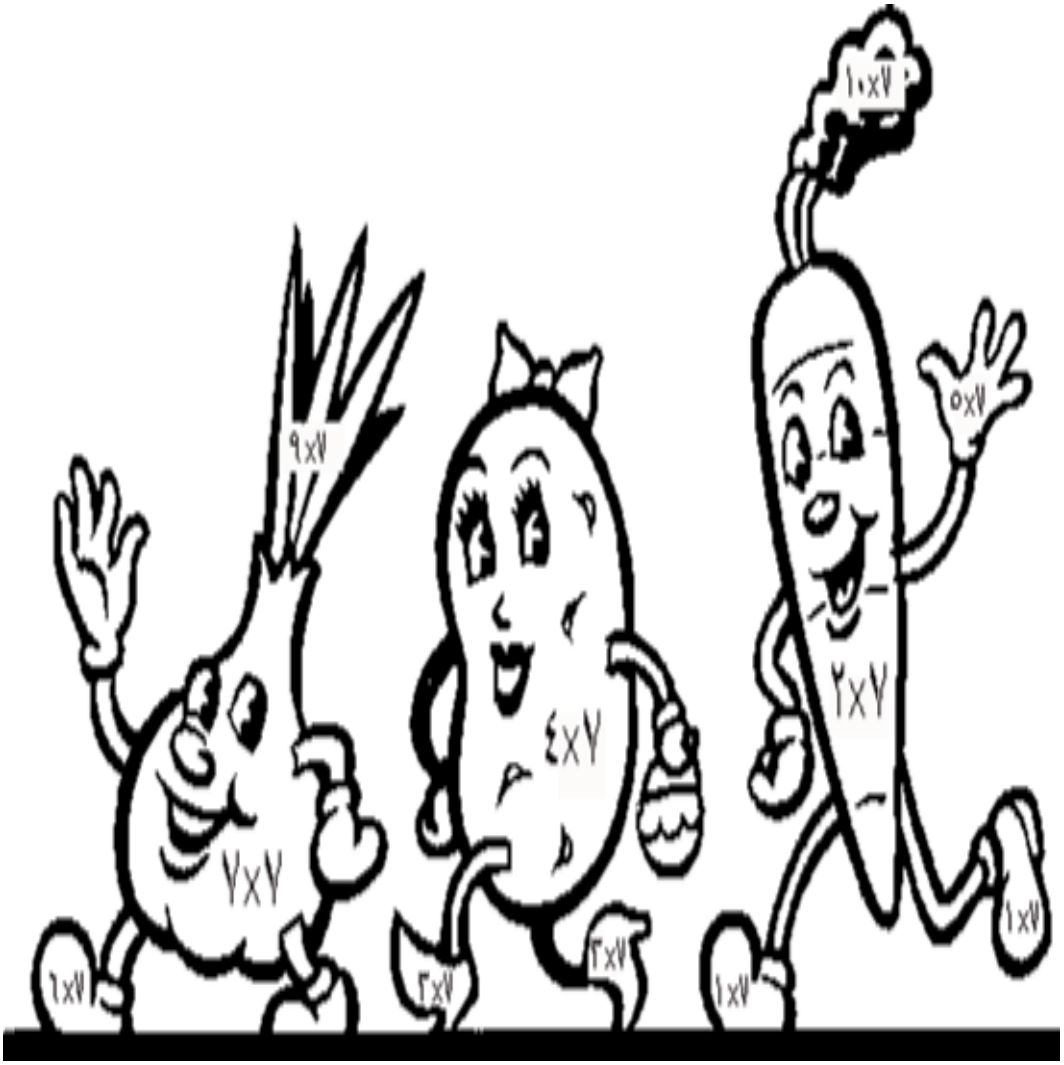

=٣٥

=٦٣

=١٤

=٢٨

=٤٩

=٧

=٥٦

=٢١

=٧٠

=٤٢

لون الصورة التي تحمل الإجابة الصحيحة لحاصل الضرب تحتها:

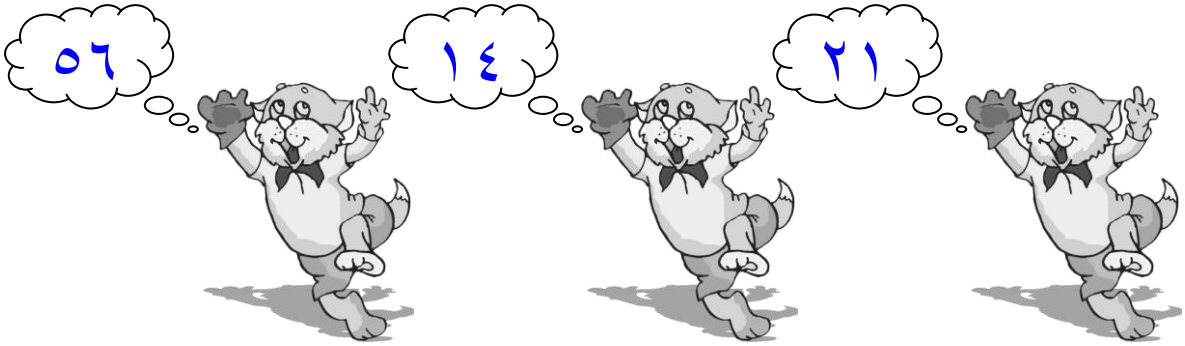

٧ × ٢ =

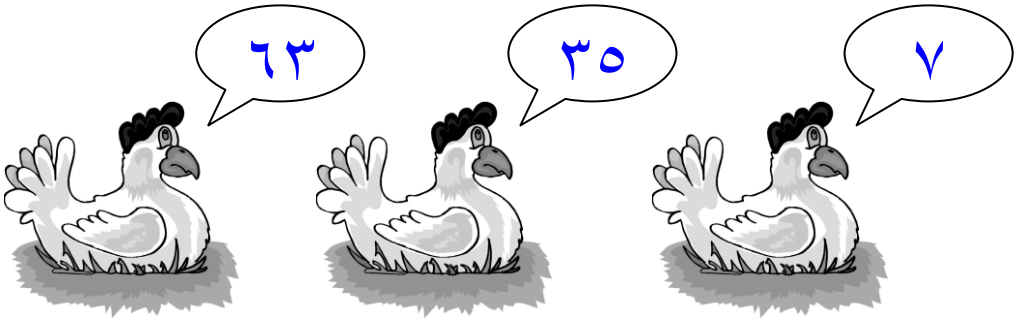

٧ × ٥ =

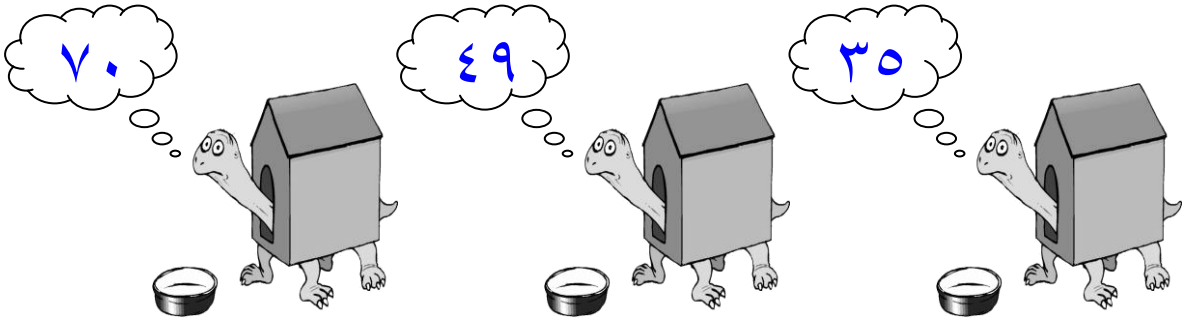

٧ × ٧ =

ملزمتي

جدول ضرب العدد

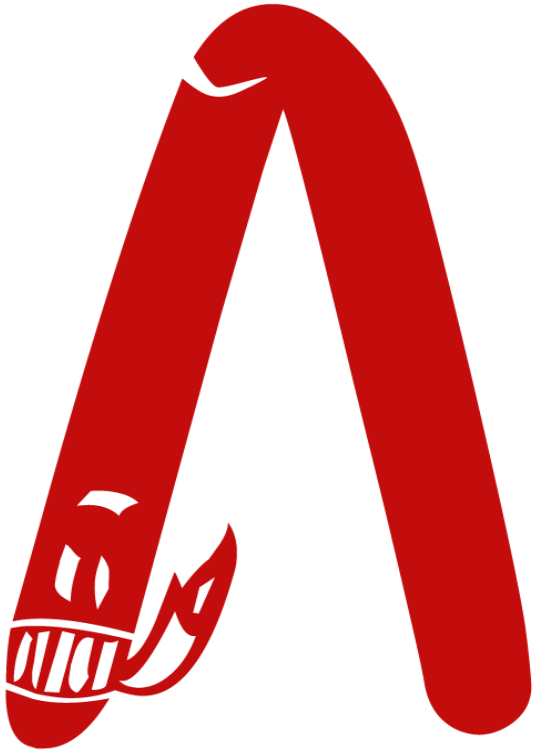

ملزمتي

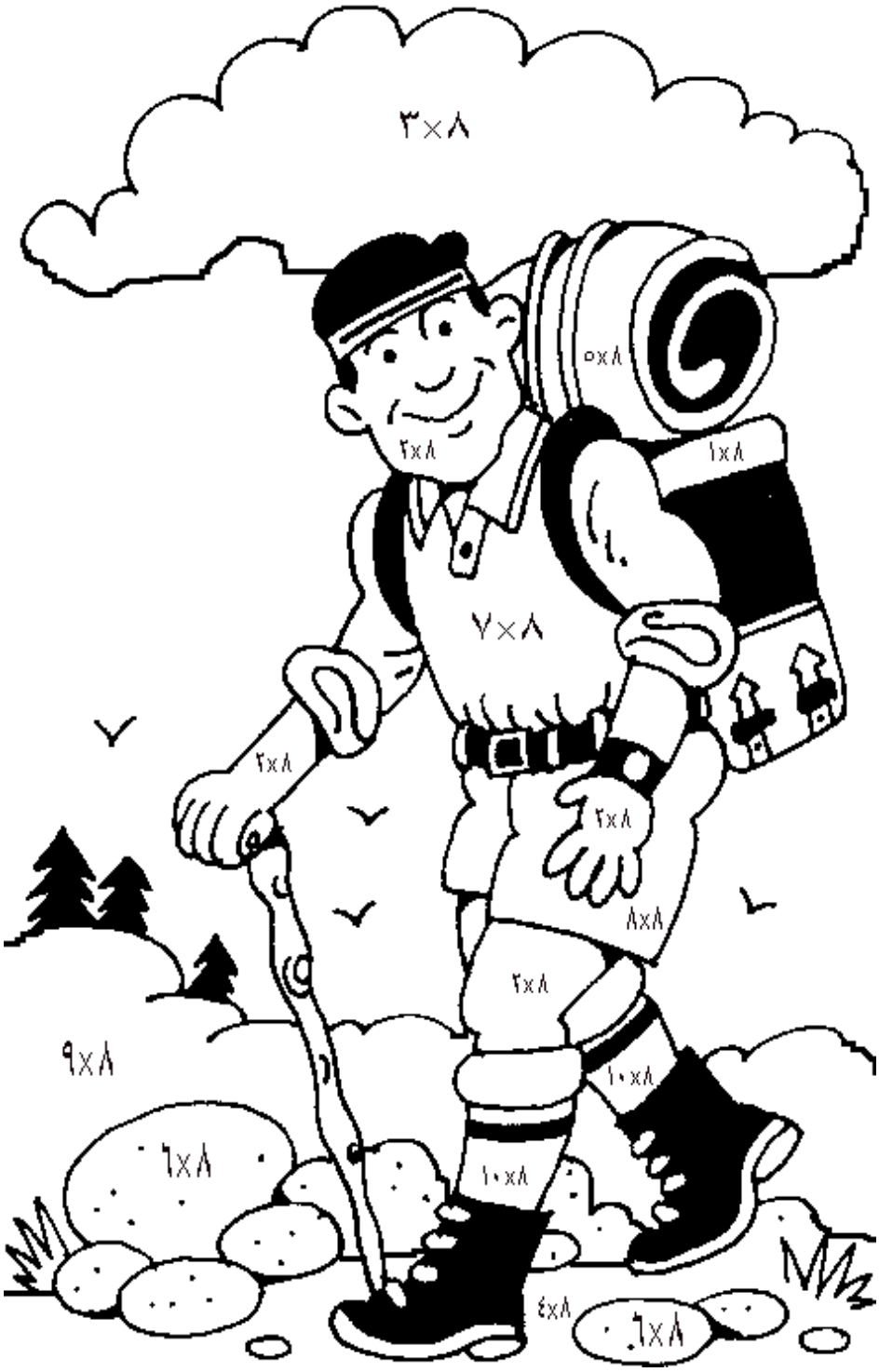

=٥٦

=٣٢

=٨

=١٦

=٨٠

=٤٨

=٢٤

=٦٤

=٧٢

=٤٠

ملزمتي

لون الصورة التي تحمل الإجابة الصحيحة لحاصل الضرب تحتها:

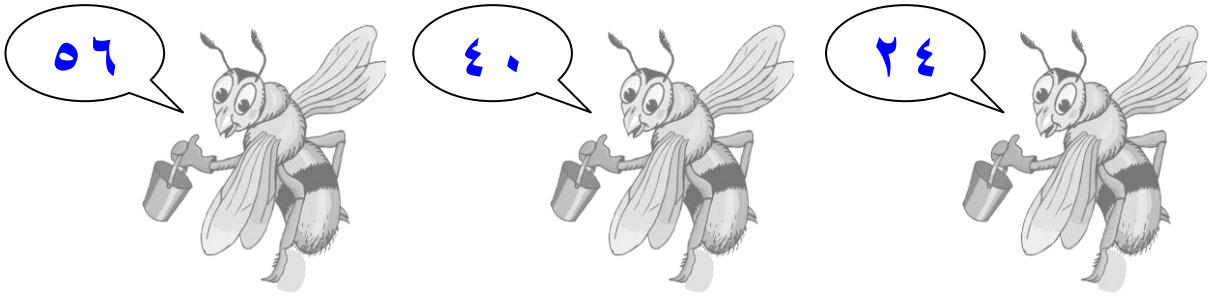

٨ × ٣ =

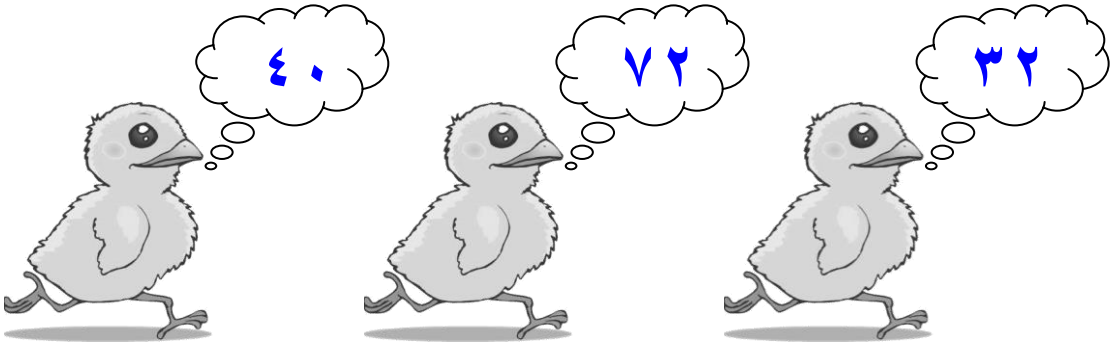

٨ × ٥ =

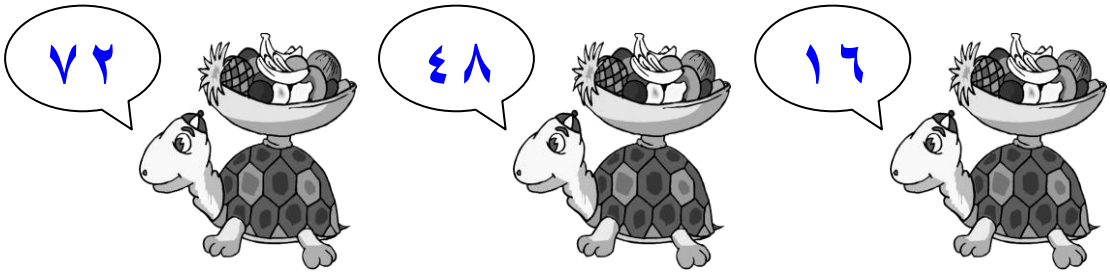

٨ × ٩ =

ملزمتي

جدول ضرب العدد

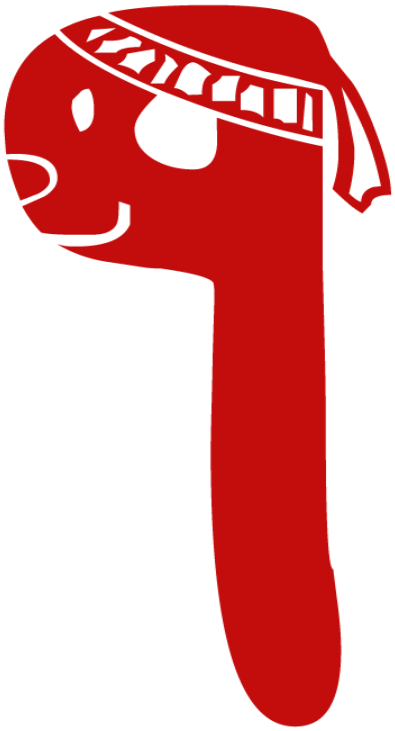

ملزمتي

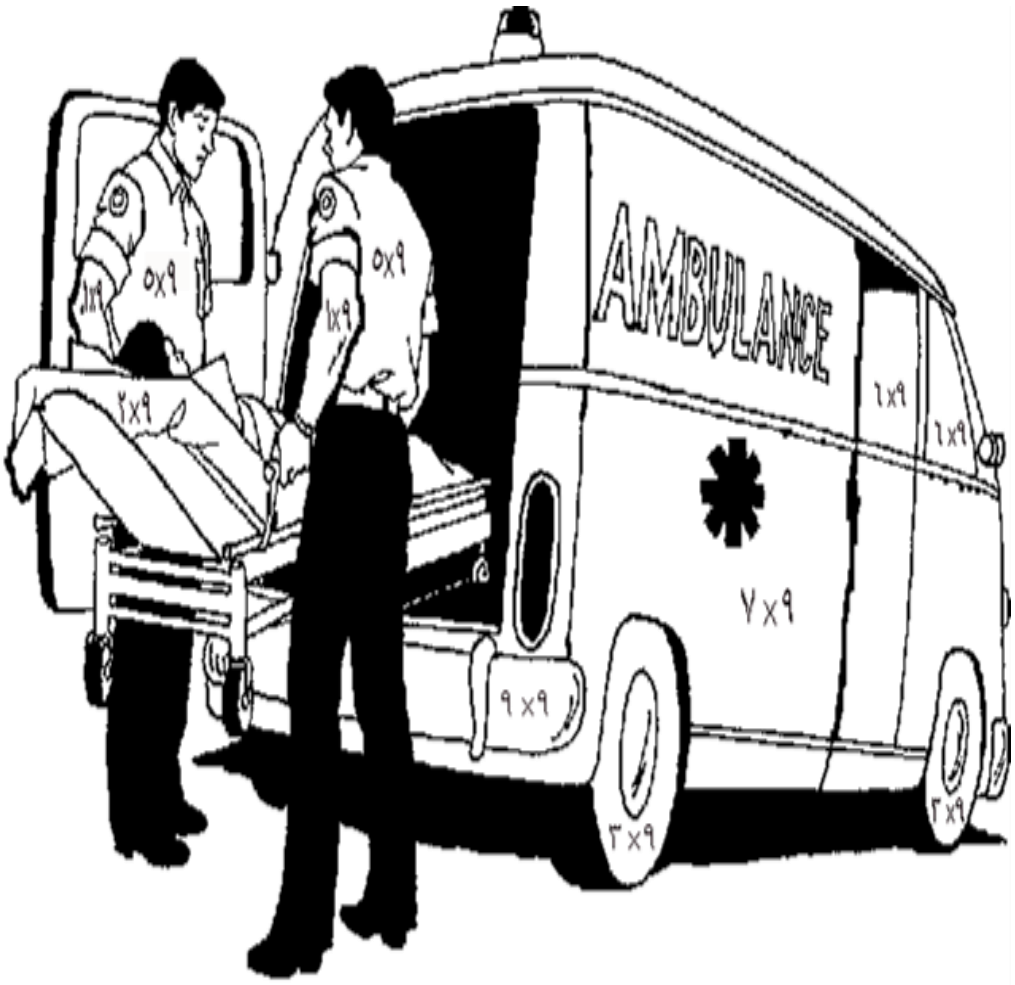

=٢٧

=٦٣

=٧٢

=٩

=٤٥

=٩٠

=٣٦

=٥٤

=١٨

=٨١

ملزمتي

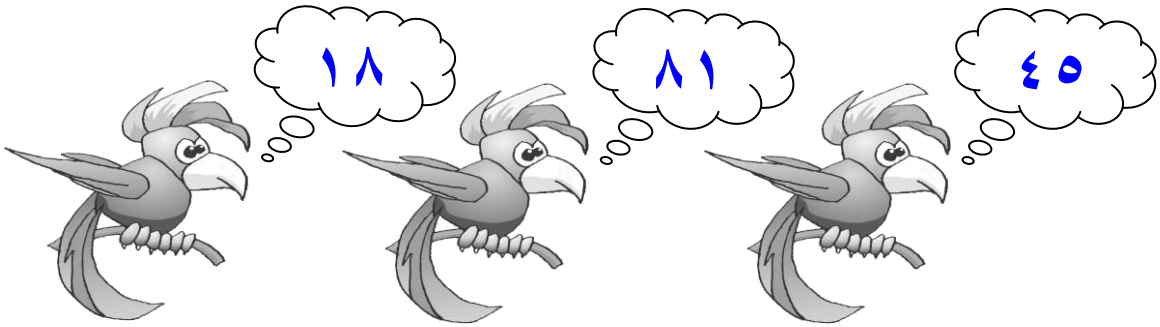

لون الصورة التي تحمل الإجابة الصحيحة لحاصل الضرب تحتها:

٩ × ٢ =

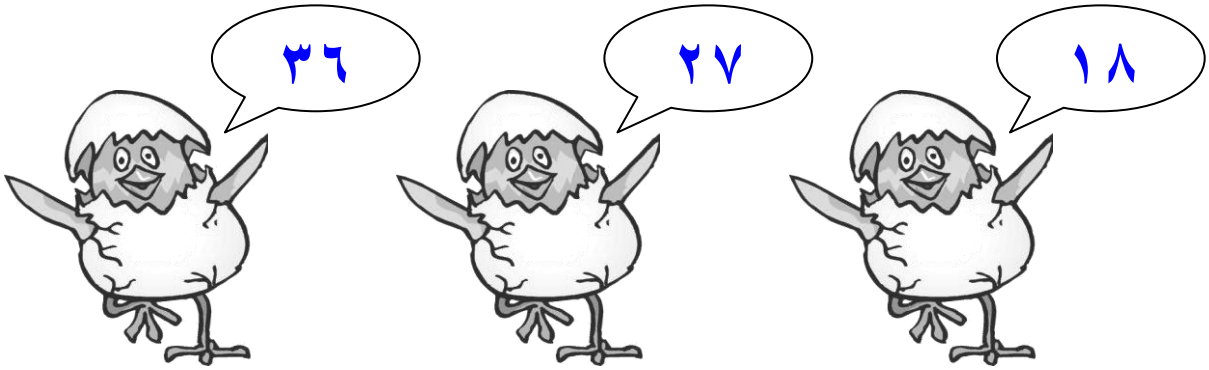

٩ × ٤ =

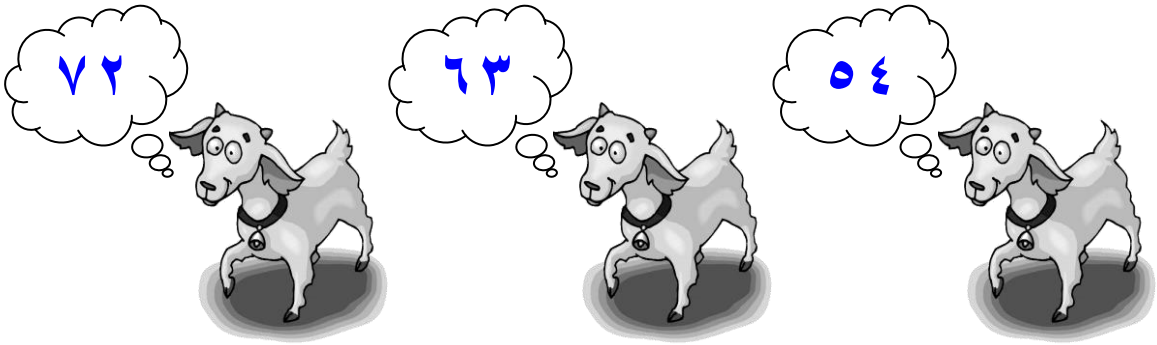

٩ × ٧ =

ملزمتي

جدول ضرب العدد

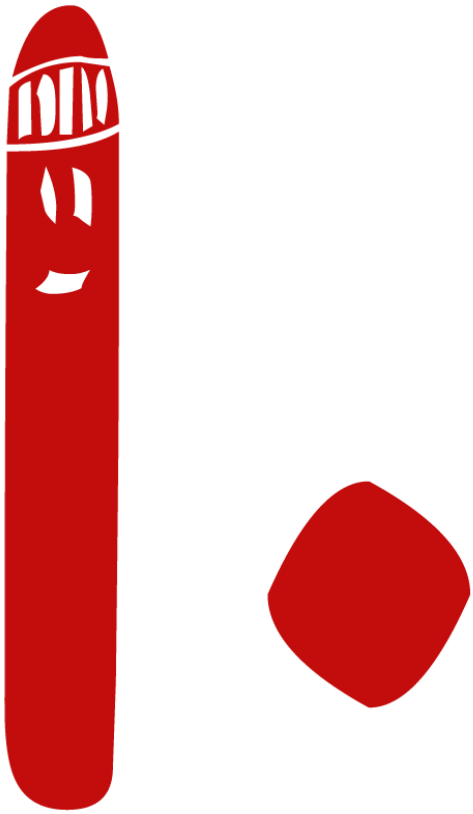

ملزمتي

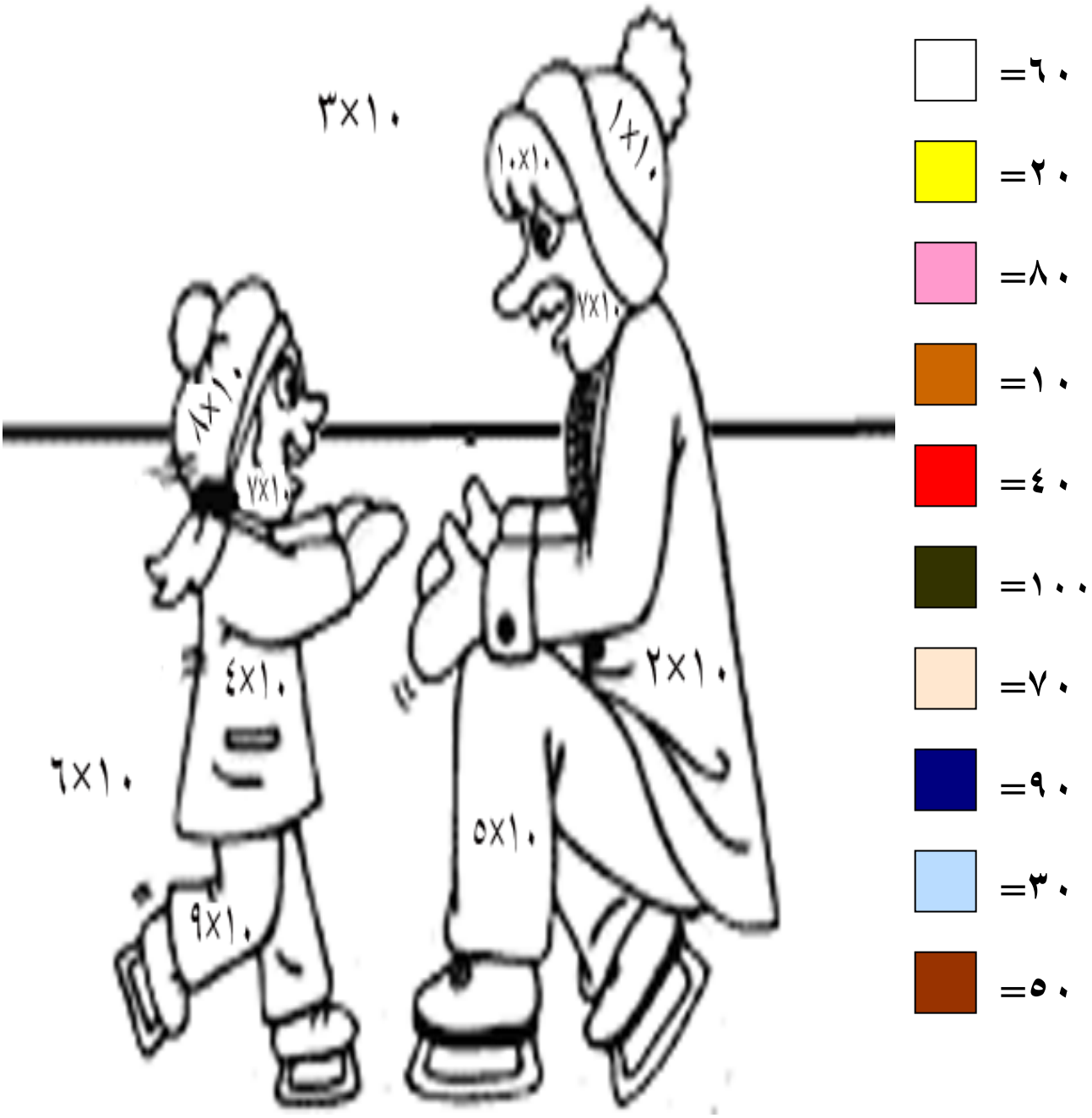
٣×١٠
١×١٠
١٠×١٠
٧×١٠
٨×١٠
٧×١٠
٤×١٠
٢×١٠
٦×١٠
٥×١٠
٩×١٠
=٦٠
=٢٠
=٨٠
=١٠
=٤٠
=١٠٠
=٧٠
=٩٠
=٣٠
=٥٠

ملزمتي

لون الصورة التي تحمل الإجابة الصحيحة لحاصل الضرب تحتها:

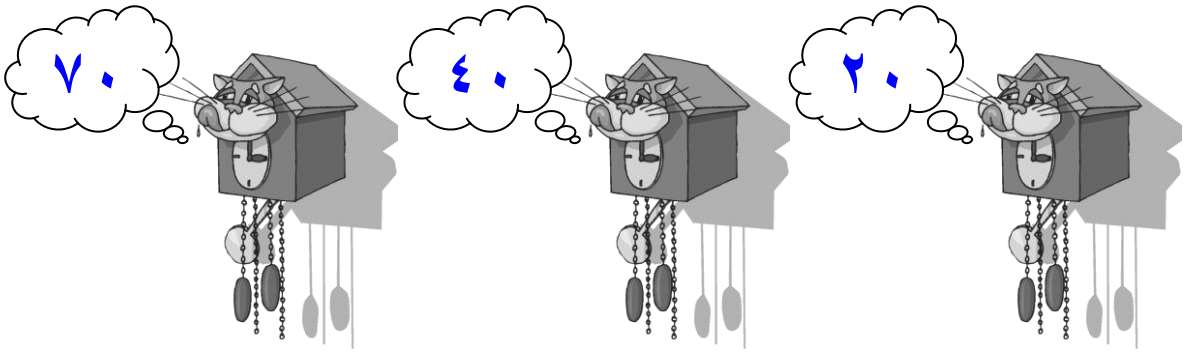

١٠ × ٤ =

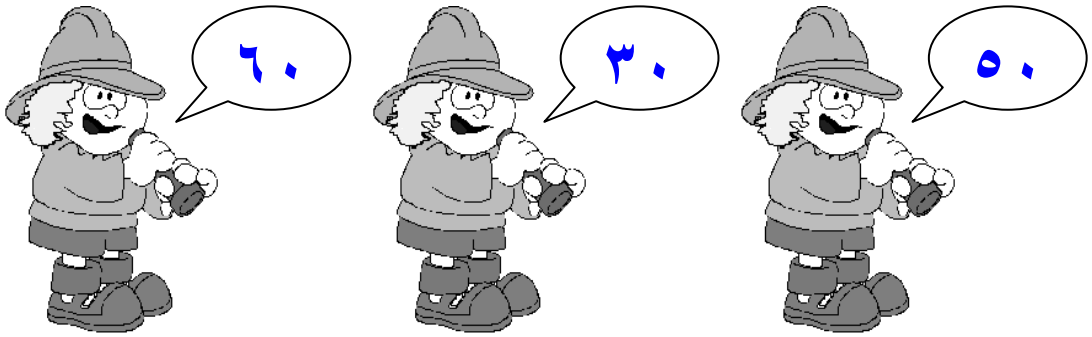

١٠ × ٦ =

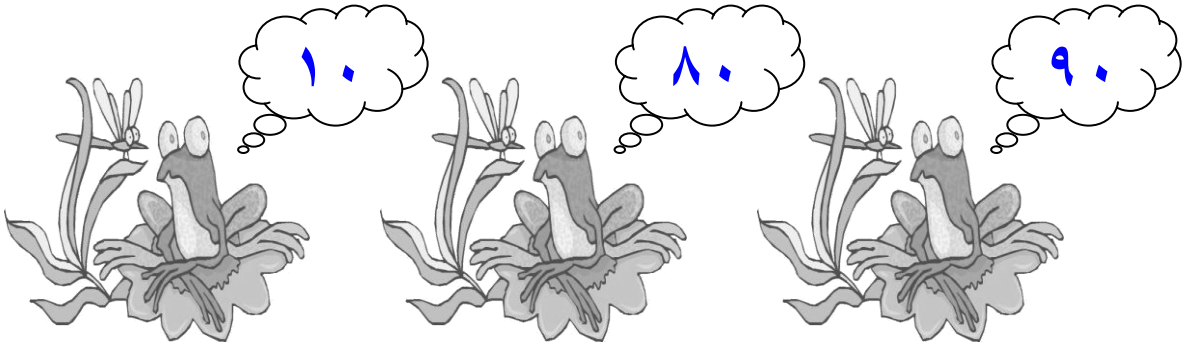

١٠ × ٩ =

ملزمتي